1 Voici des roues de nombres.

a)

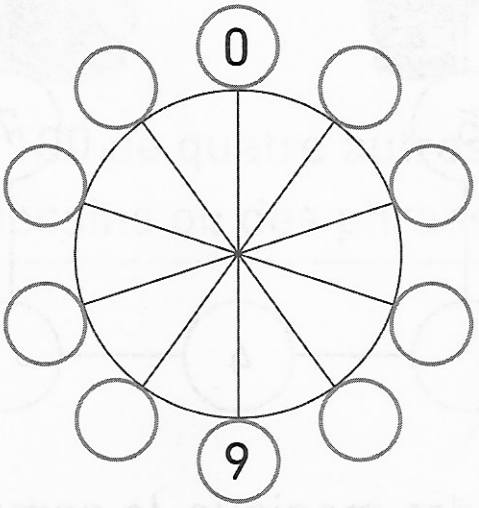

Sur cette roue, la somme de deux nombres alignés est égale à 9.
Place les nombres suivants.

1 2 3 4 5 6 7 8

b)

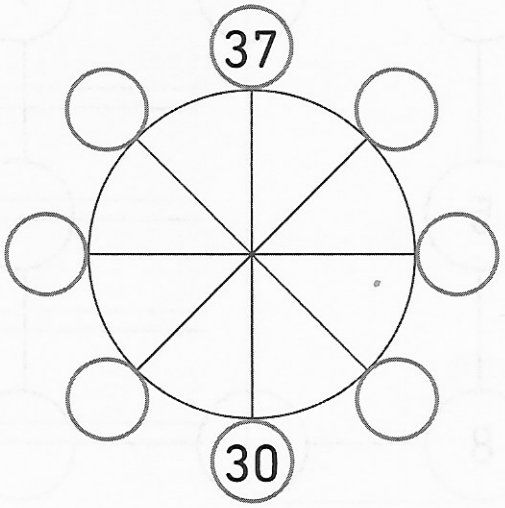

Sur cette roue, la différence entre deux nombres alignés est égale à 7.
Place les nombres suivants.

63 35 69 42 56 76

2 Voici des cadres magiques.

a)

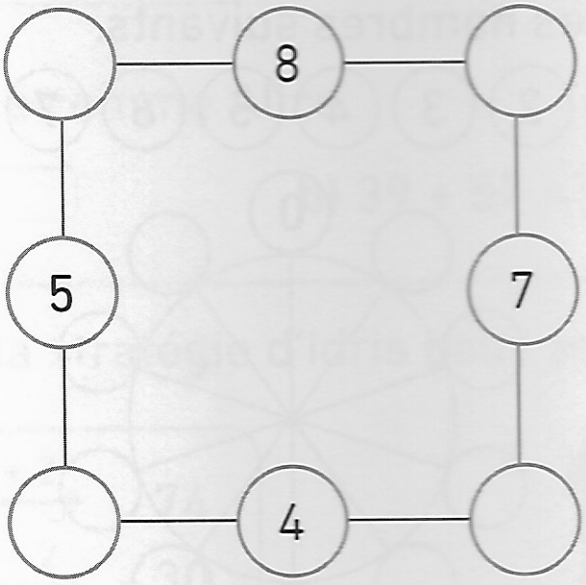

Sur ce cadre magique, la somme de trois nombres alignés est égale à 12. Place les nombres suivants.

1 2 3 6

b)

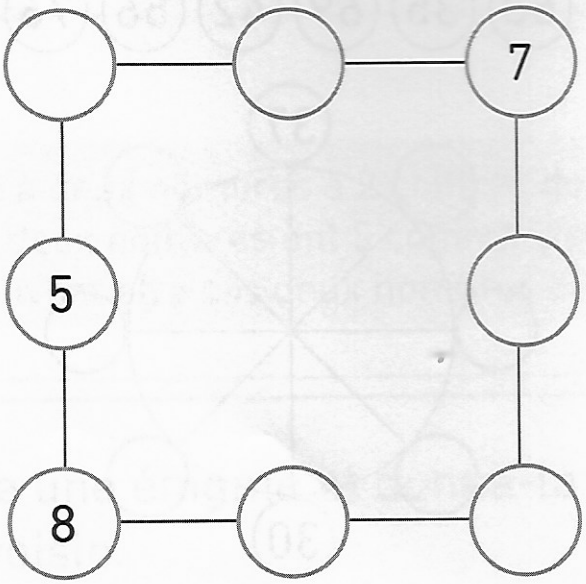

Sur ce cadre magique, la somme de trois nombres alignés est égale à 14. Place les nombres suivants.

1 2 3 4 6